Identificación de atributos de los objetos tridimensionales

Clase: _____ Nombre: _____

Introducción

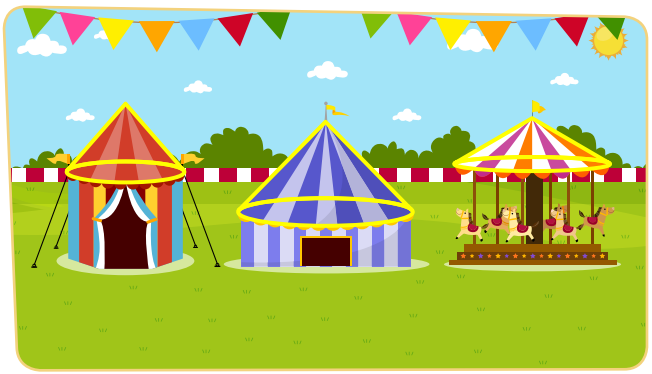

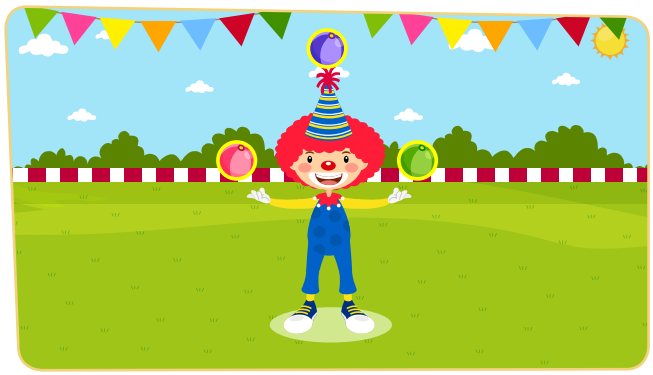

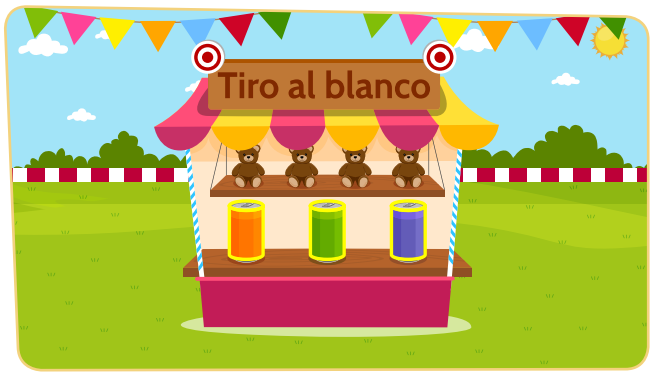

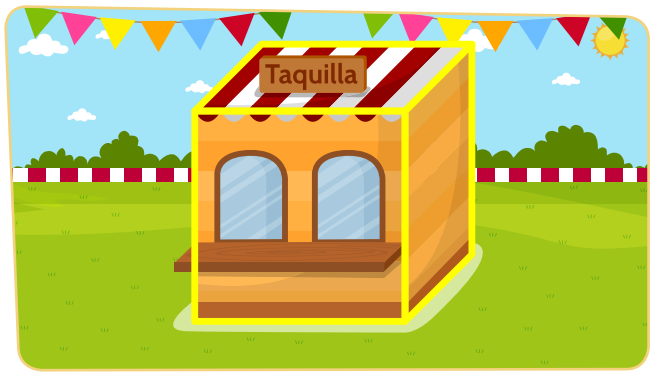

Observa la siguiente imagen y escribe qué formas geométricas observas:

_____

_____

_____

_____

_____

_____

_____

_____

_____

_____

_____

_____

Objetivos de Aprendizaje

1. El estudiante reconoce en los objetos de su entorno cualidades de las figuras tridimensionales.
2. El estudiante identifica cualidades de la esfera en los objetos del entorno.
3. El estudiante identifica cualidades del cilindro en los objetos del entorno.
4. El estudiante identifica cualidades del cubo en los objetos del entorno.
5. El estudiante identifica cualidades del cono en los objetos del entorno.

Actividad 1

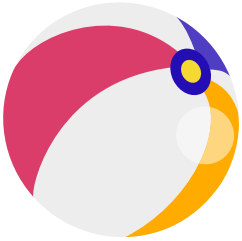

Escribe el nombre de algunos objetos que tengan **forma esférica**.

_____

Actividad 2

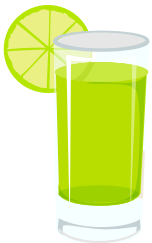

Escribe el nombre de algunos objetos que tengan **forma cilíndrica**.

_____

Actividad 3

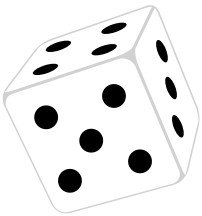

Escribe el nombre de algunos objetos que tengan **forma cúbica**.

_____

Actividad 4

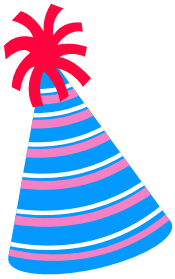

Escribe el nombre de algunos objetos que tengan **forma cónica**.

_____

Actividad 5

1 Une con una línea los objetos con el nombre de la figura que más se asemeje.

Lámpara

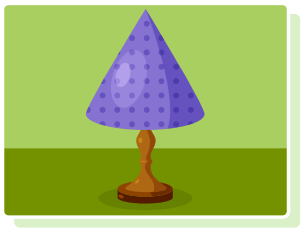

Termo

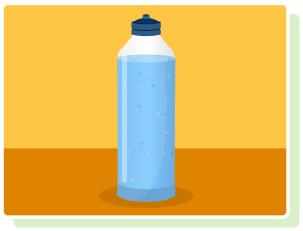

Baúl

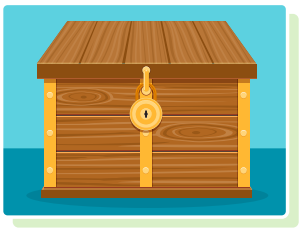

Esfera de navidad

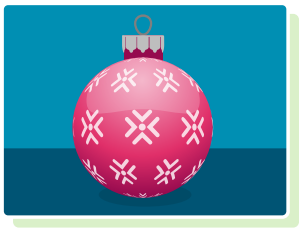

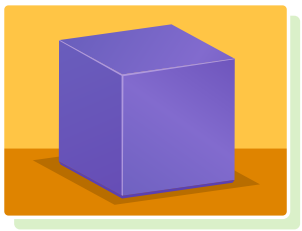

Cubo

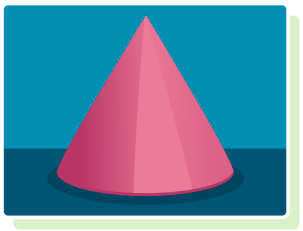

Cono

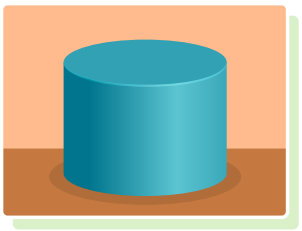

Cilindro

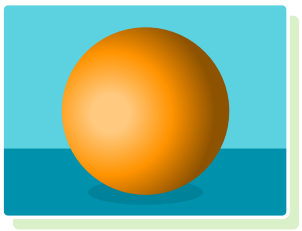

Esfera

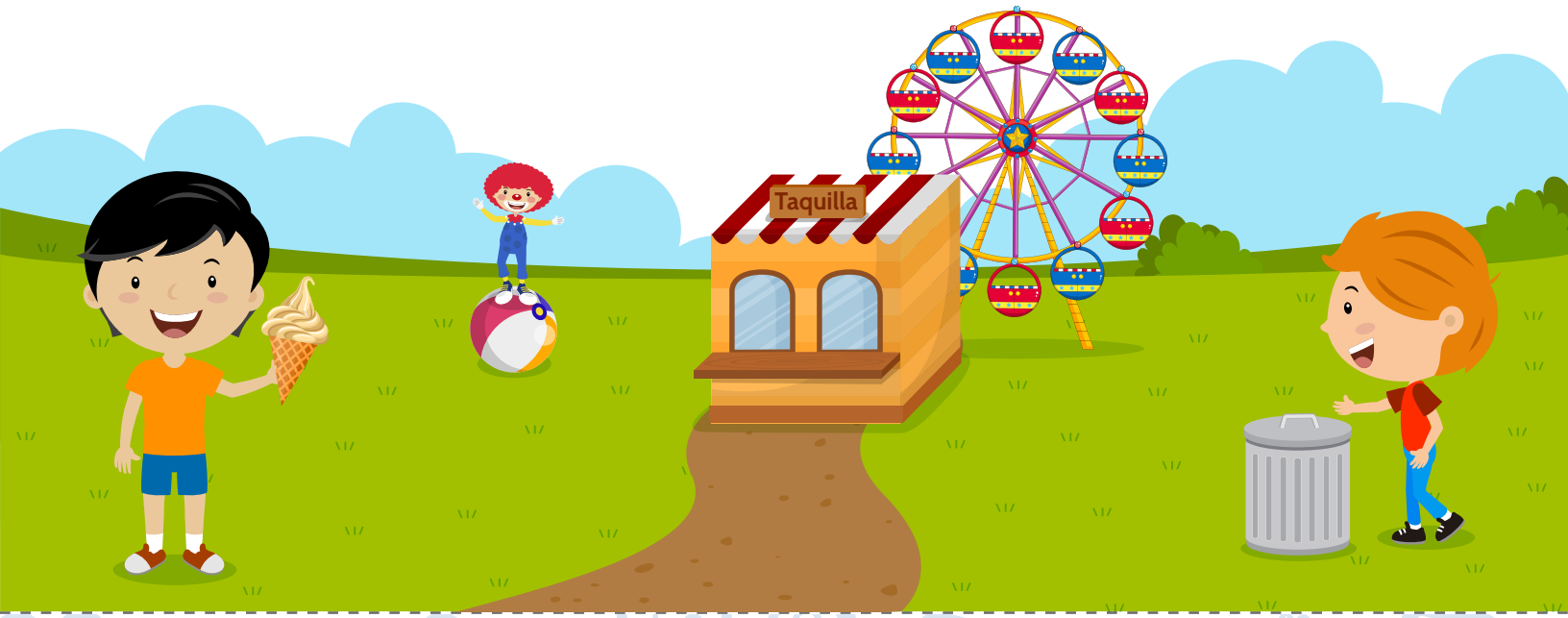

2 Une con una línea los objetos y los nombres de las figuras, según corresponda.

Cubo **Cono** **Cilindro** **Esfera**

Socialización

Actividad 6

Con las indicaciones del profesor y lo visto en los videos, recorta cada una de las plantillas. Arma con ellas un cubo, un cono, un cilindro y un elemento de forma esférica. No olvides colorear las figuras antes de cortarlas.

Al finalizar pega las piezas y construye un personaje.

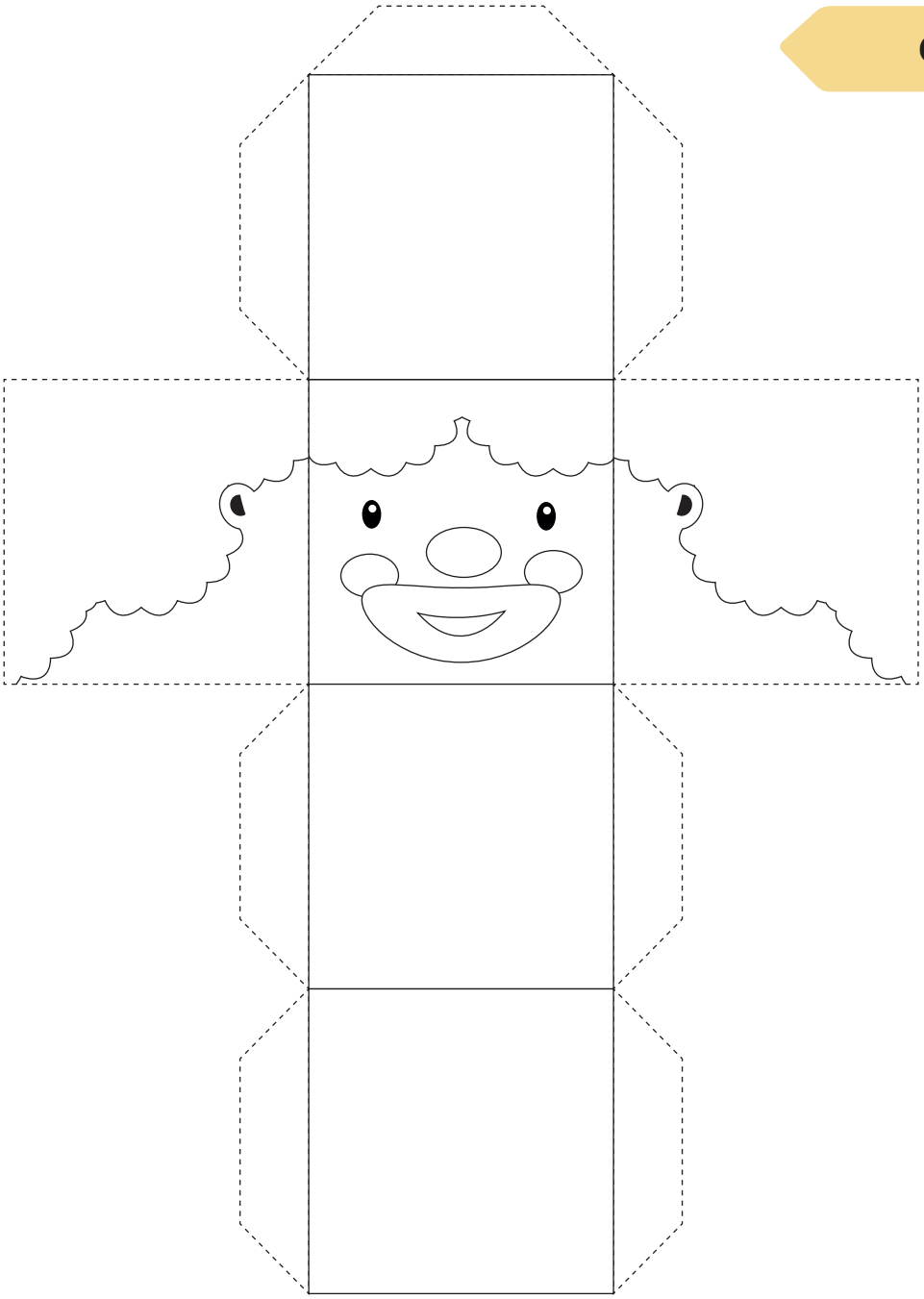

Cubo

Cilindro

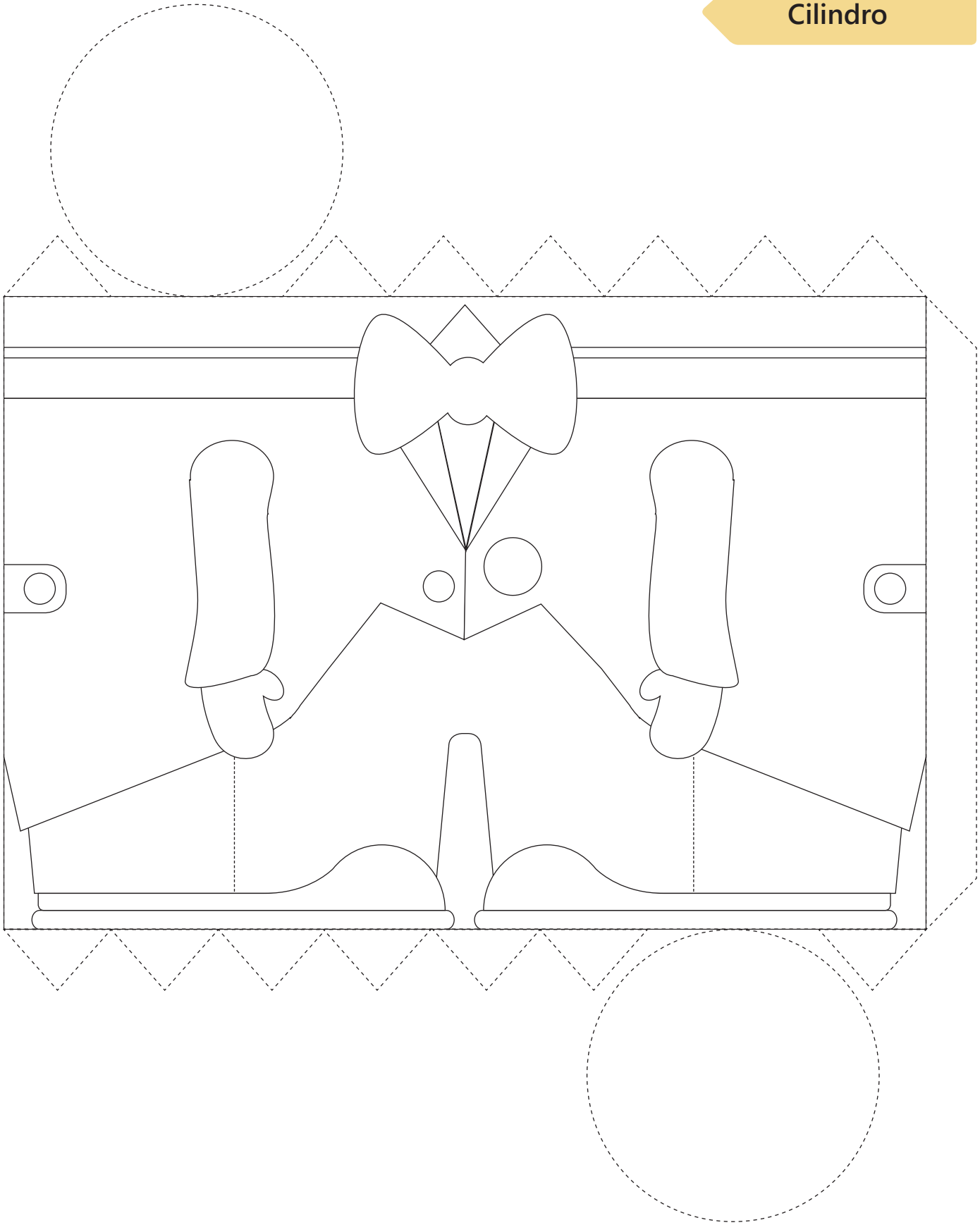

Cono

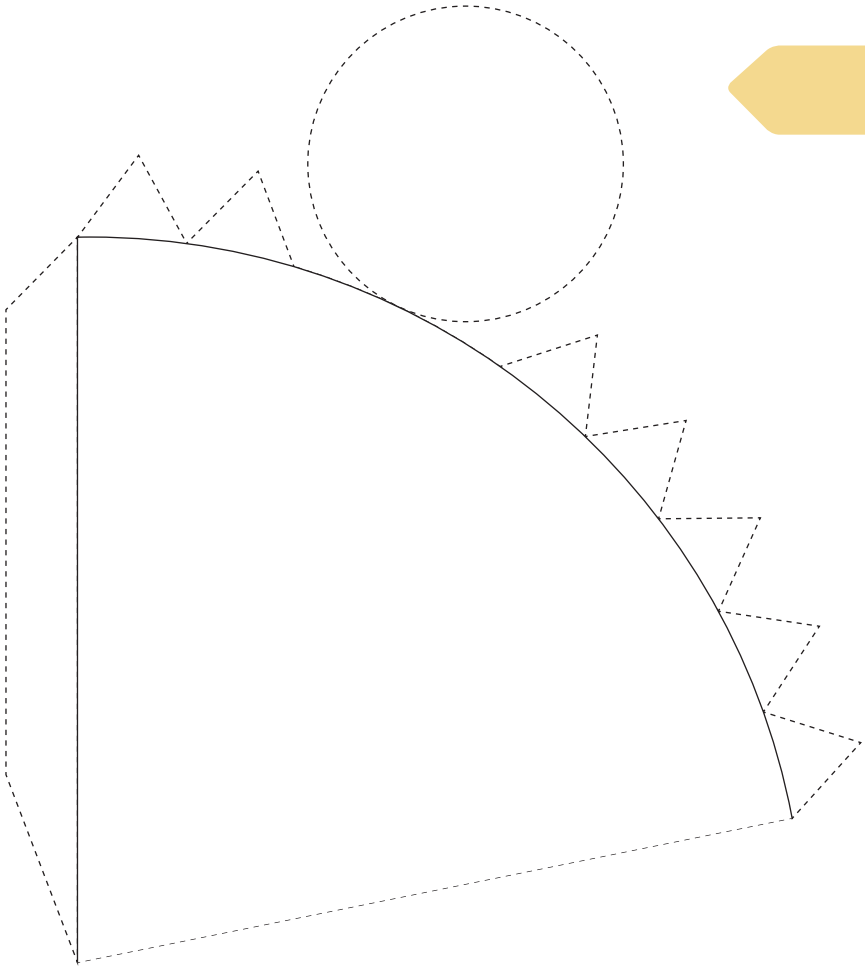

Esfera

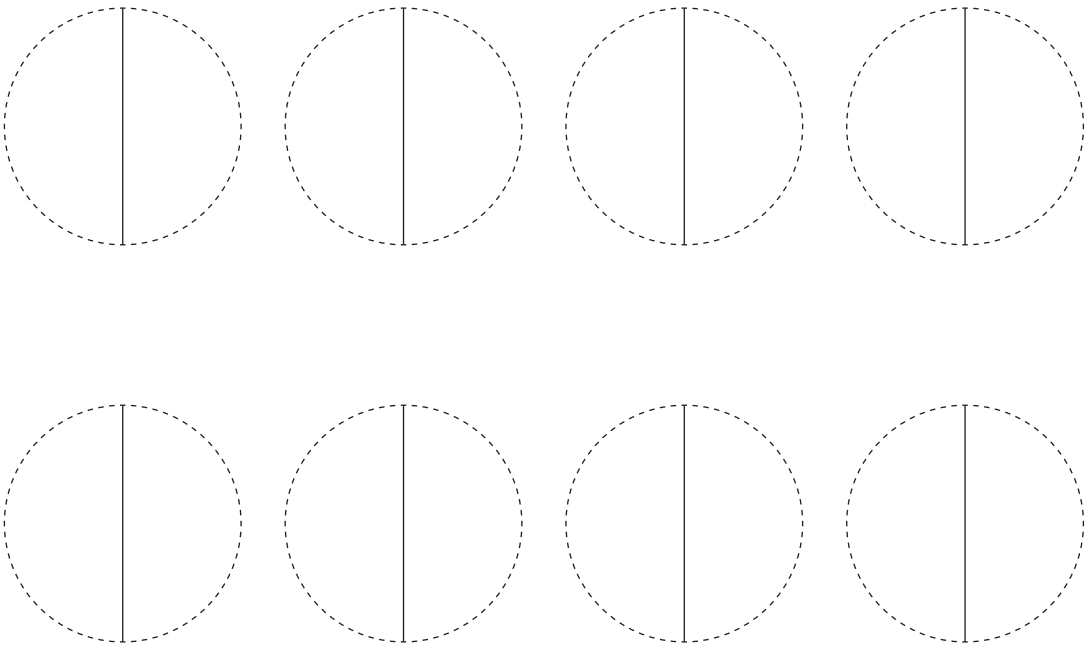

Resumen

1. Observa con atención cada objeto y relaciónalo con sus características a través de una flecha.

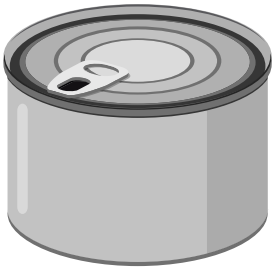

Lata de alimentos

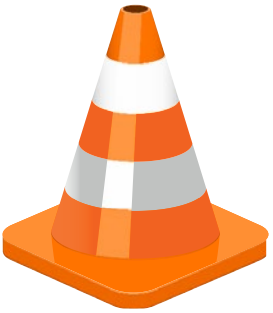

Cono vial

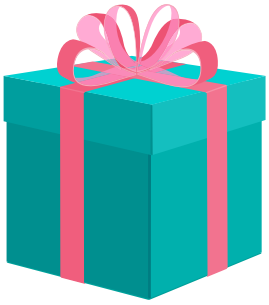

Caja de regalo

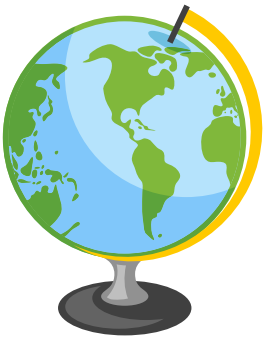

Globo terraqueo

- Tiene dos superficies planas y una superficie curva.
- Tiene 6 caras en forma de cuadrado.
- Su superficie es curva.
- Tiene una base plana, una superficie curva y un vértice.

2

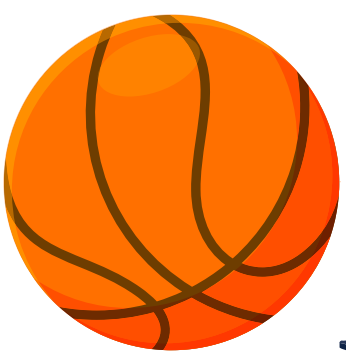

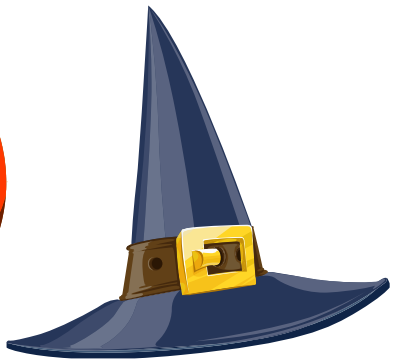

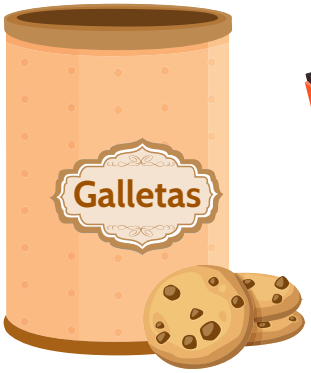

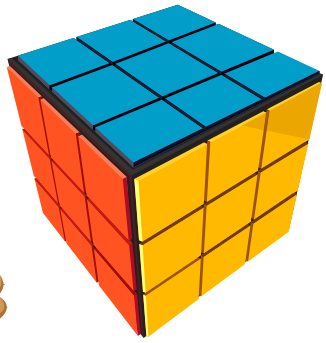

Observa las imágenes y relaciona con una flecha cada característica según su forma.

Una superficie curva.

Dos superficies son planas.

Una superficie plana.

Todas sus superficies son planas.

6 caras iguales.

Todos sus lados son iguales.

Un vértice.

Una superficie curva.

Una superficie curva.

Tarea

Escribe un listado de los objetos de tu casa o colegio que tienen forma de cubo, esfera, cono y cilindro.

Cubo	Esfera
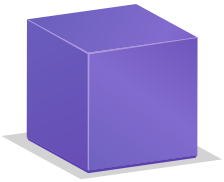	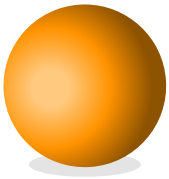
Cono	**Cilindro**
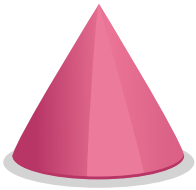	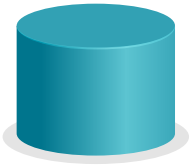

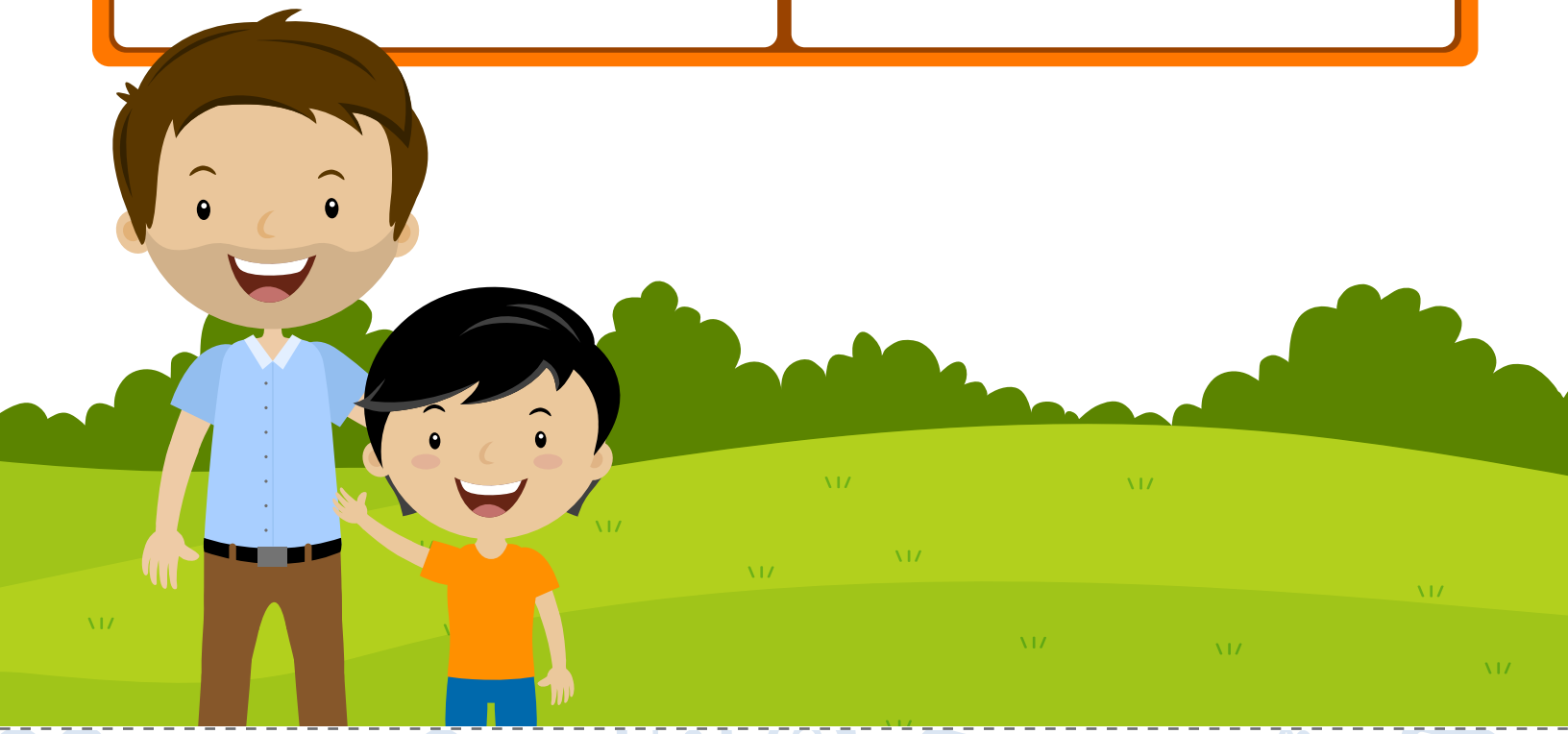